GUIA DE TRABAJO Nº5 MAPUZUGÚN

Üy: _____ **Txokiñ: 2º Básico**
Anthü: _____ **Küyen:** _____ **Txipantu:** _____
Objetivo: Identificar ubicación espacial en mapuzugún

1. Lee con un adulto

wente: arriba
minche: abajo
fury: atrás
punma: al frente
ponwi: dentro
wekún: afuera
inaltu: a orillas
wechún: en la punta
pülle: cerca
man: derecha
wele: izquierda
ragiñtu: entre

2.

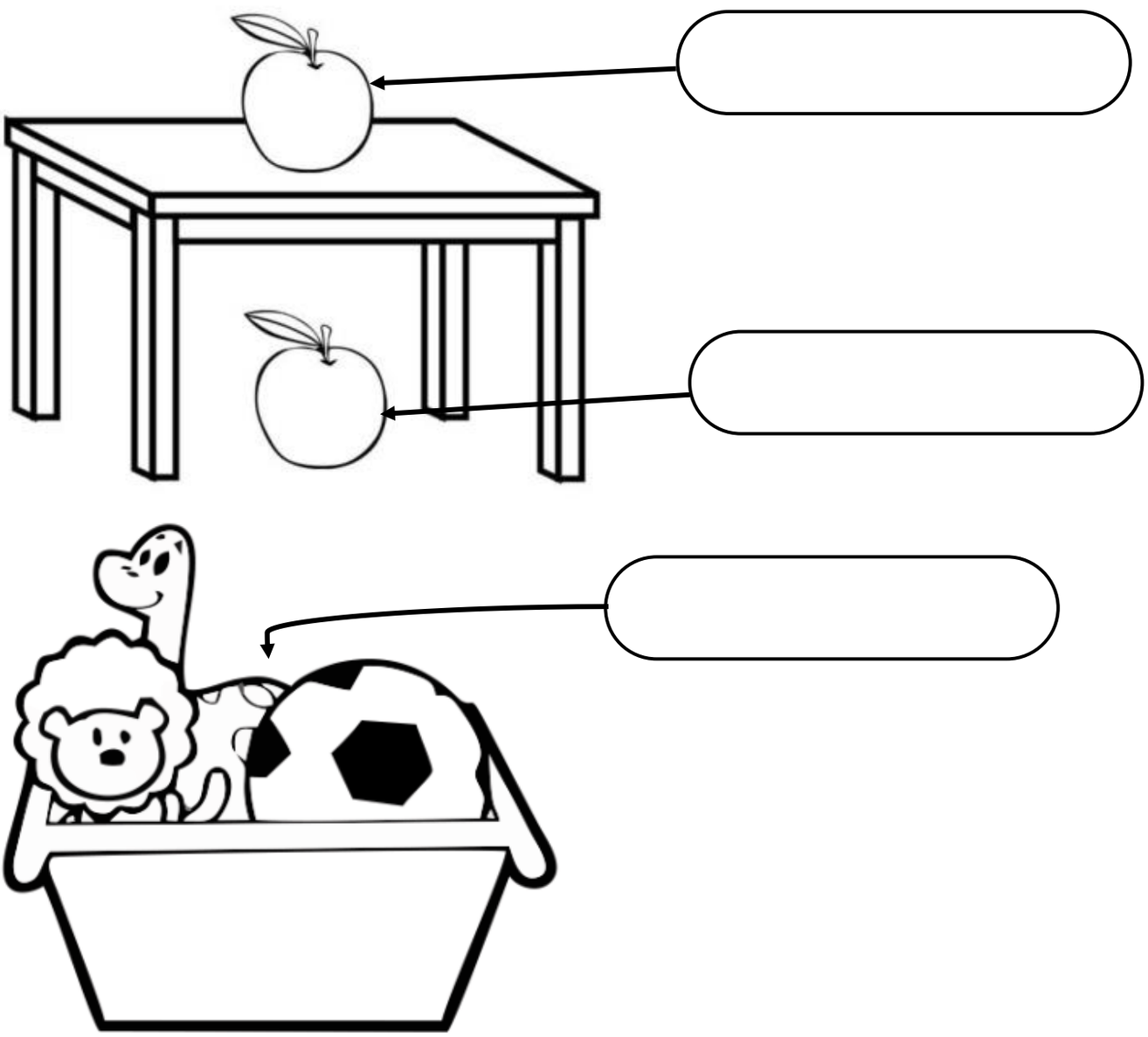

Pinta y escribe en mapuzugún la ubicación espacial correspondiente:

3. Escribe el significado de:

wente: _____
ponwi: _____
wele: _____
man: _____

4. Dibuja según la palabra:

wechun:

wekun ruka

ragiñtu:

5. Autoevaluación: Marca con una x y pinta

¿CUÁNTO ESTA APRENDÍ EN ACTIVIDAD?

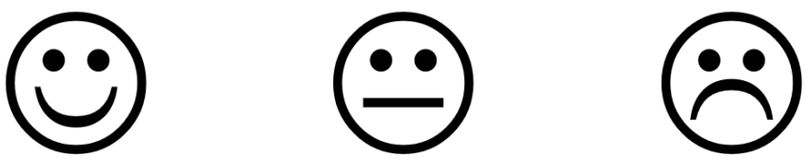

Mucho Más o menos Nada